GRAFIEKE

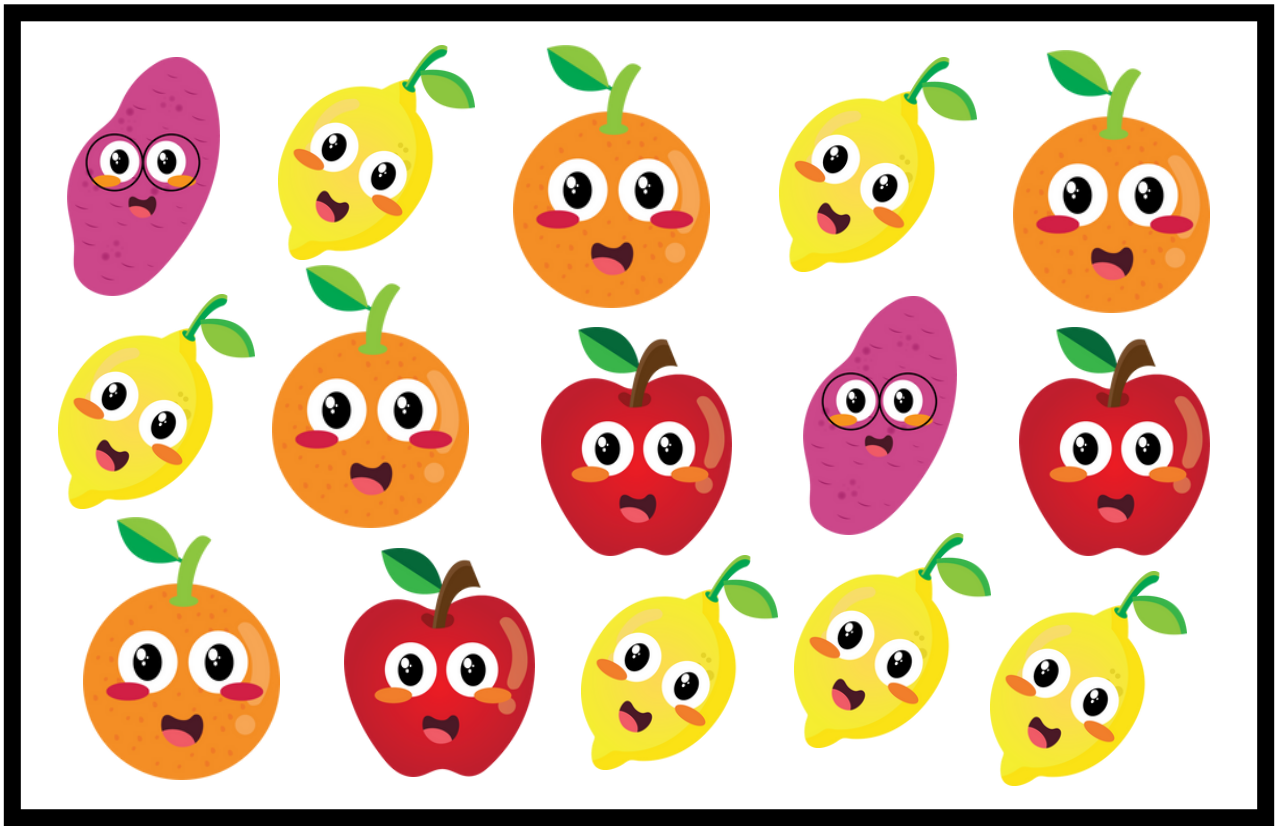

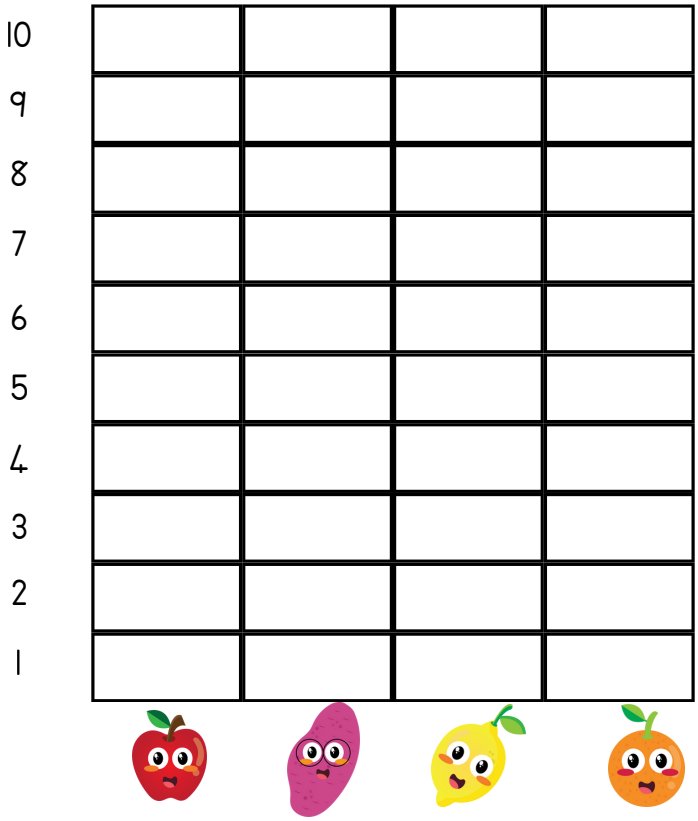

Vind en teken die items wat gelys word. Beantwoord dan die vrae hieronder.

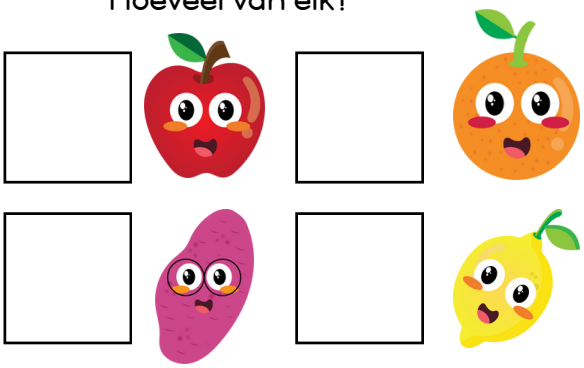

Hoeveel van elk?

Van watter item het jy die meeste gevind?

_____

Van watter item het jy die minste gevind?

_____

GRAFIEKE

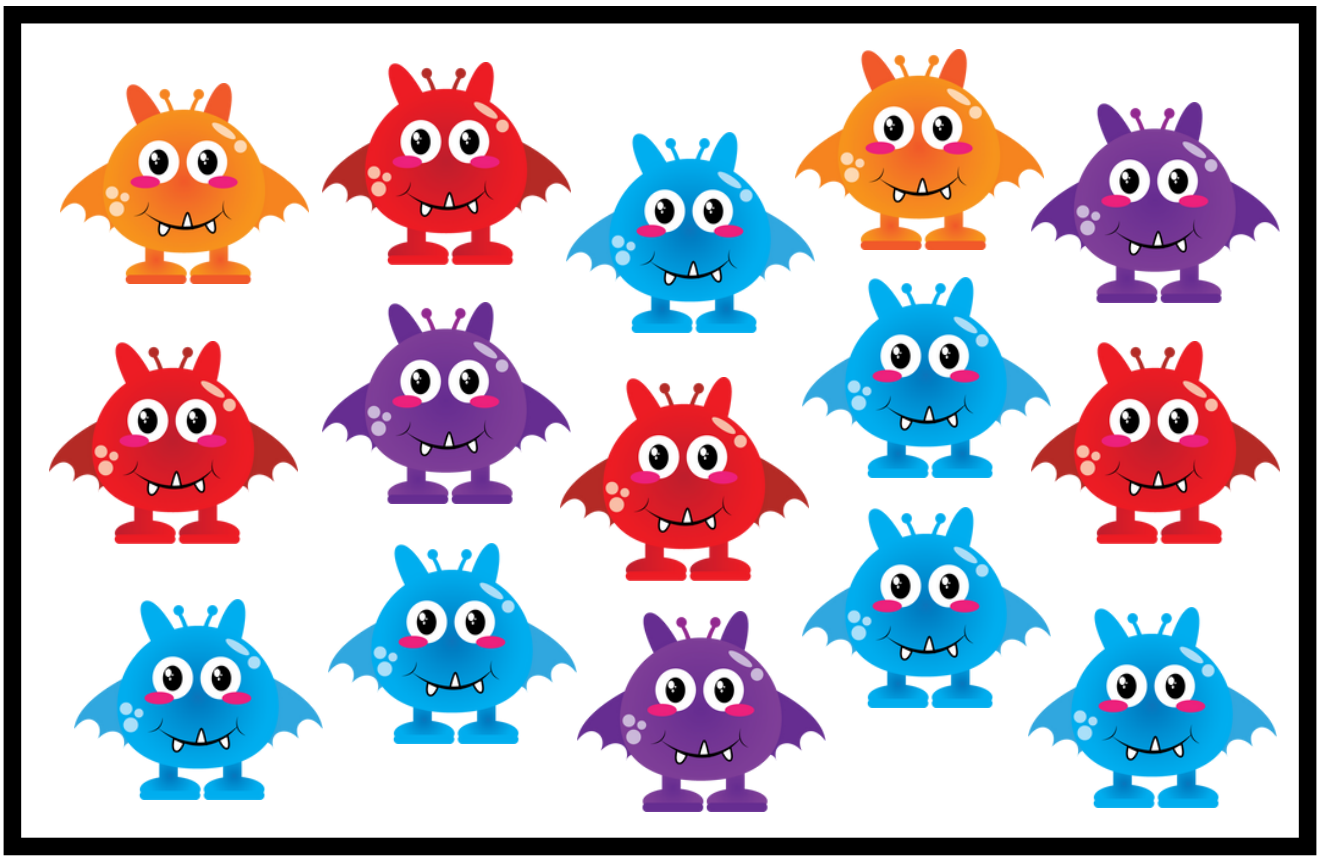

Vind en teken die items wat gelys word. Beantwoord dan die vrae hieronder.

10				
9				
8				
7				
6				
5				
4				
3				
2				
1				

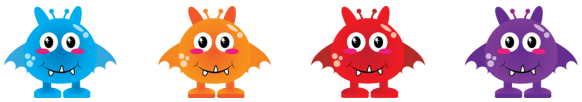

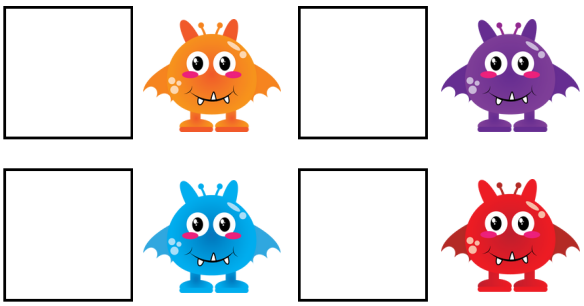

Hoeveel van elk?

Van watter kleur het jy die meeste gevind?

_____

Van watter kleur het jy die minste gevind?

_____

GRAFIEKE

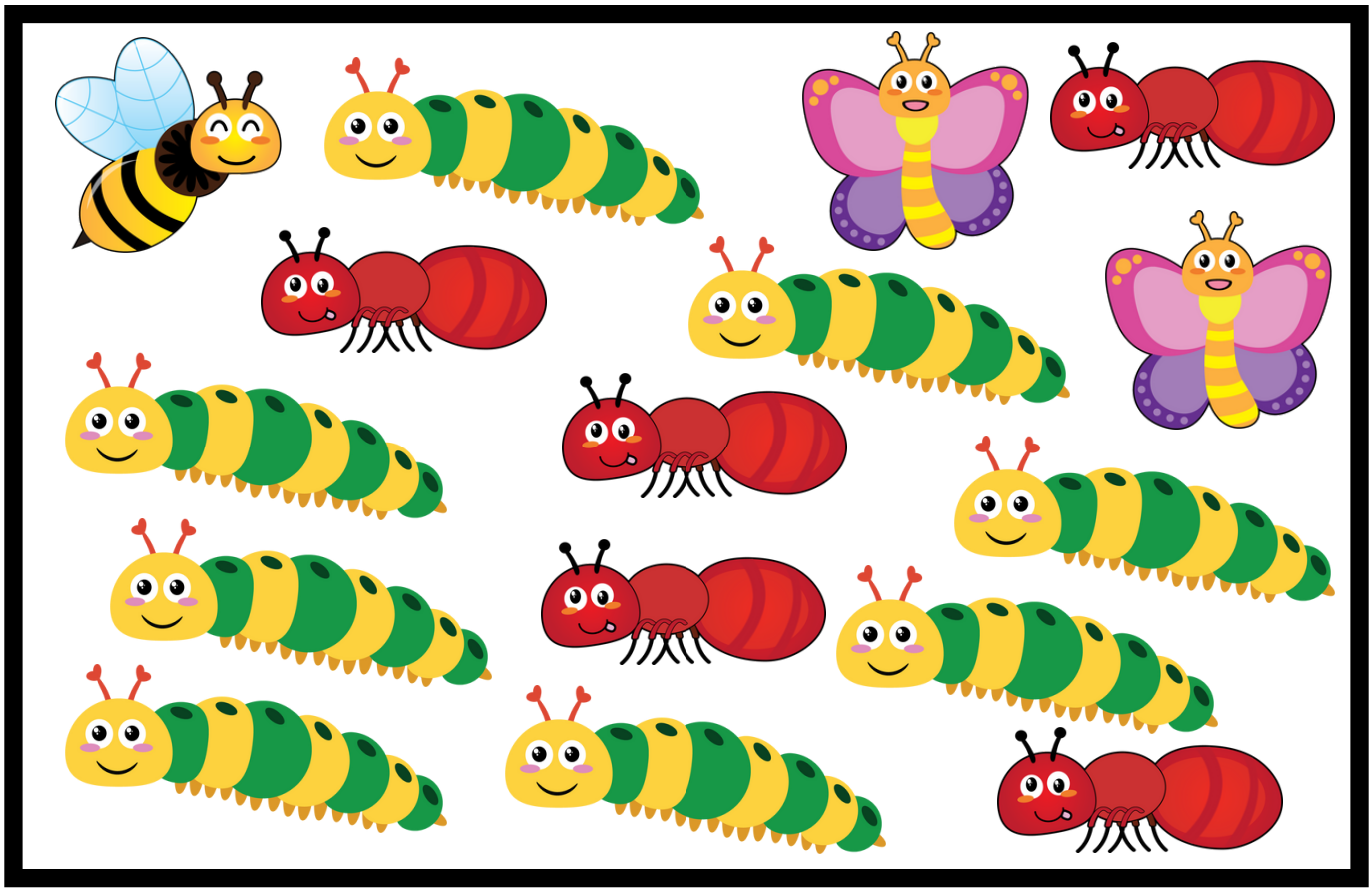

Vind en teken die items wat gelys word. Beantwoord dan die vrae hieronder.

10				
9				
8				
7				
6				
5				
4				
3				
2				
1				

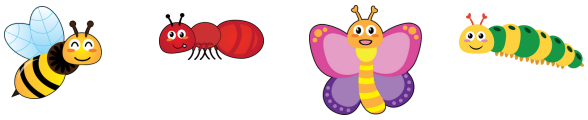

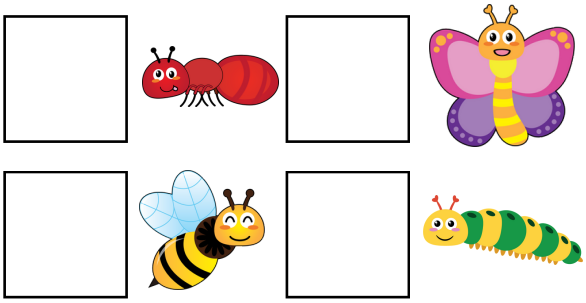

Hoeveel van elk?

Van watter item het jy die meeste gevind?

_____

Van watter item het jy die minste gevind?

_____

GRAFIEKE

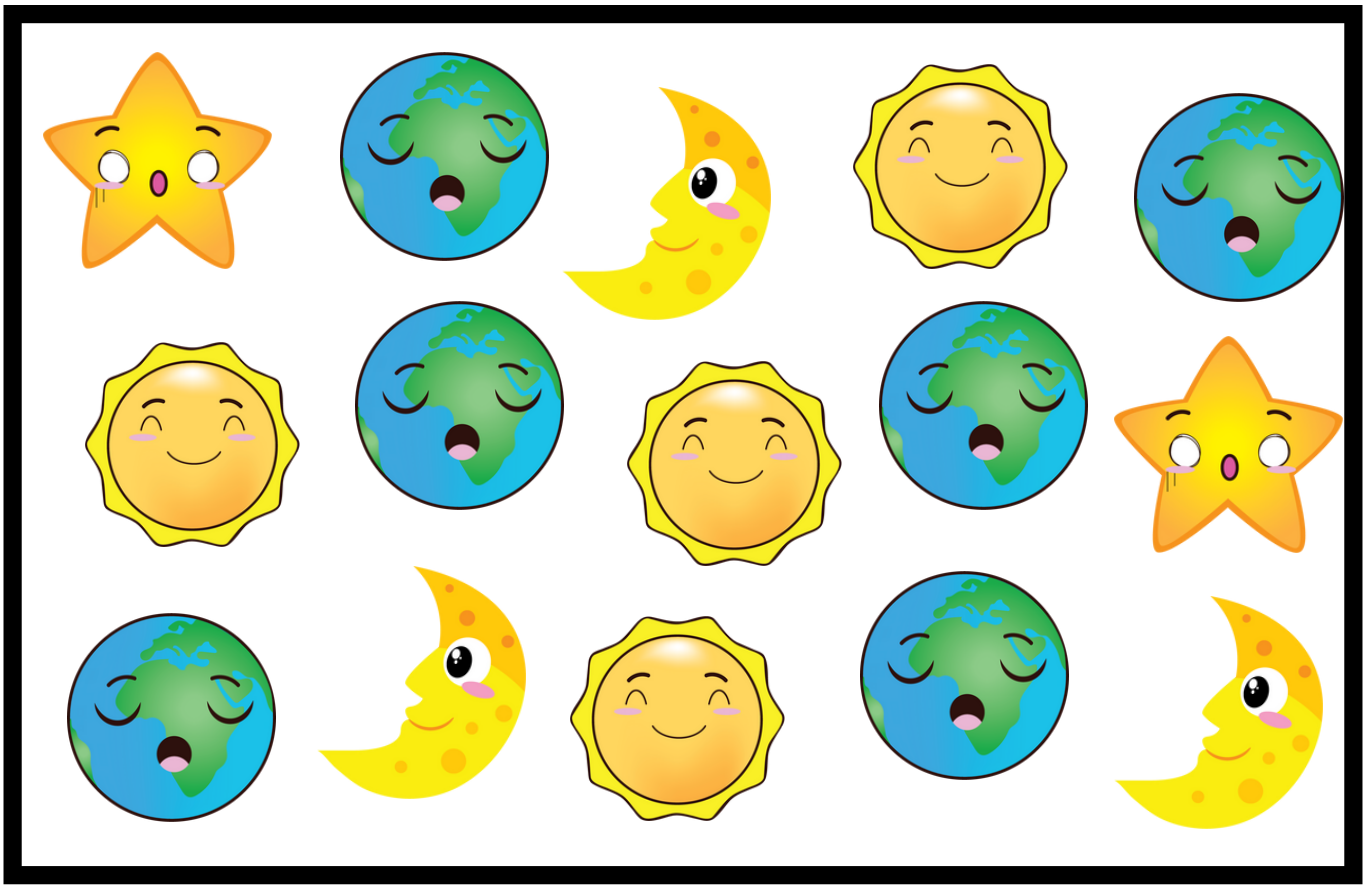

Vind en teken die items wat gelys word. Beantwoord dan die vrae hieronder.

10				
9				
8				
7				
6				
5				
4				
3				
2				
1				

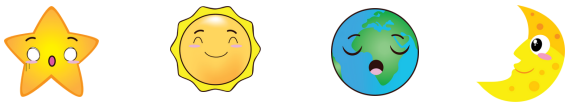

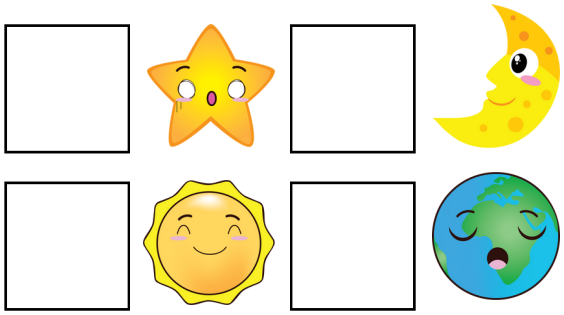

Hoeveel van elk?

Van watter item het jy die meeste gevind?

_____

Van watter item het jy die minste gevind?

_____

GRAFIEKE

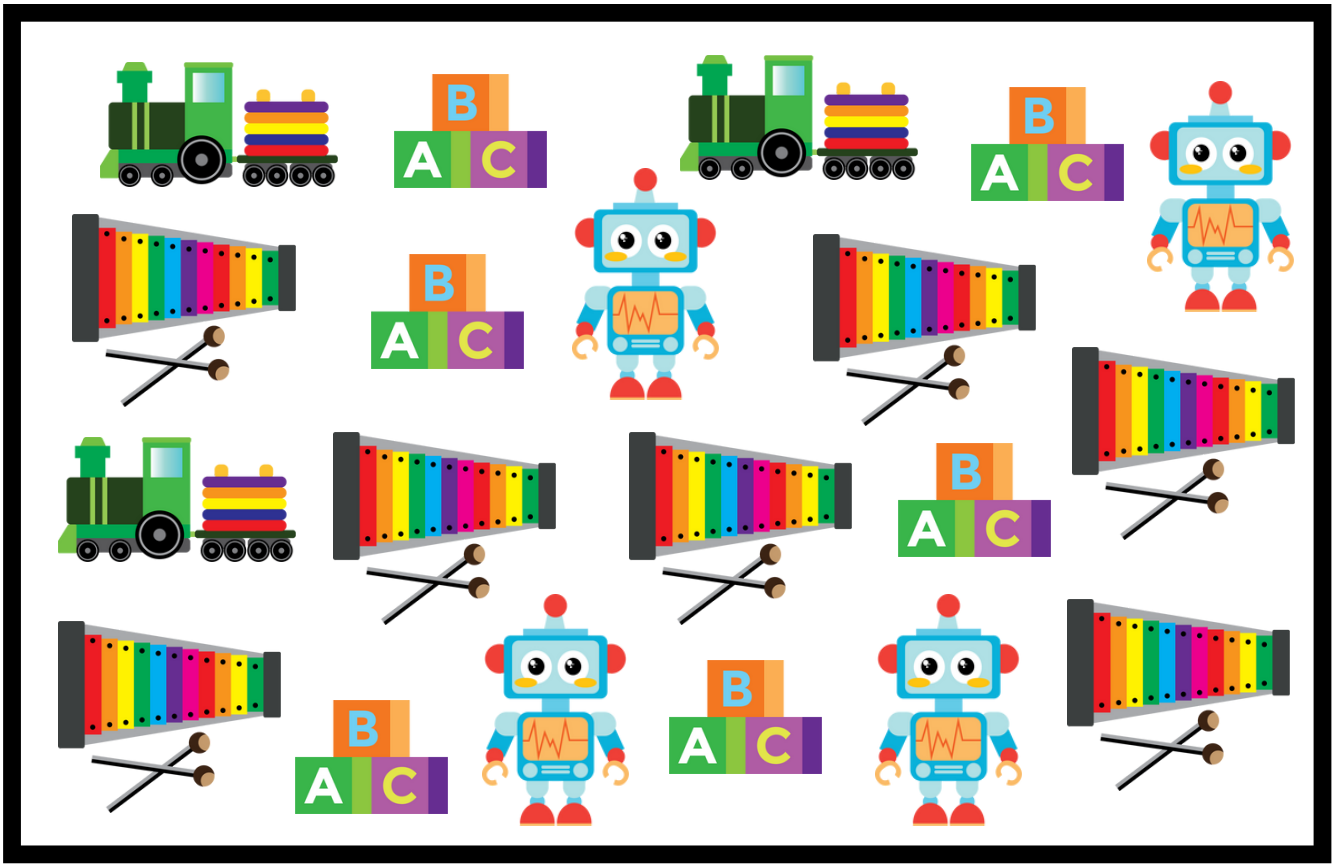

Vind en teken die items wat gelys word. Beantwoord dan die vrae hieronder.

10				
9				
8				
7				
6				
5				
4				
3				
2				
1				

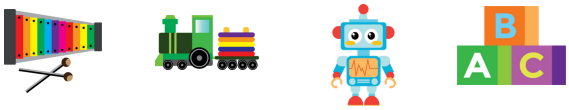

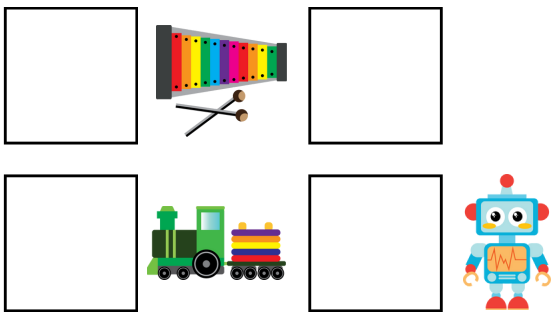

Hoeveel van elk?

Van watter item het jy die meeste gevind?

_____

Van watter item het jy die minste gevind?

_____

GUNSTELING VRUGTE

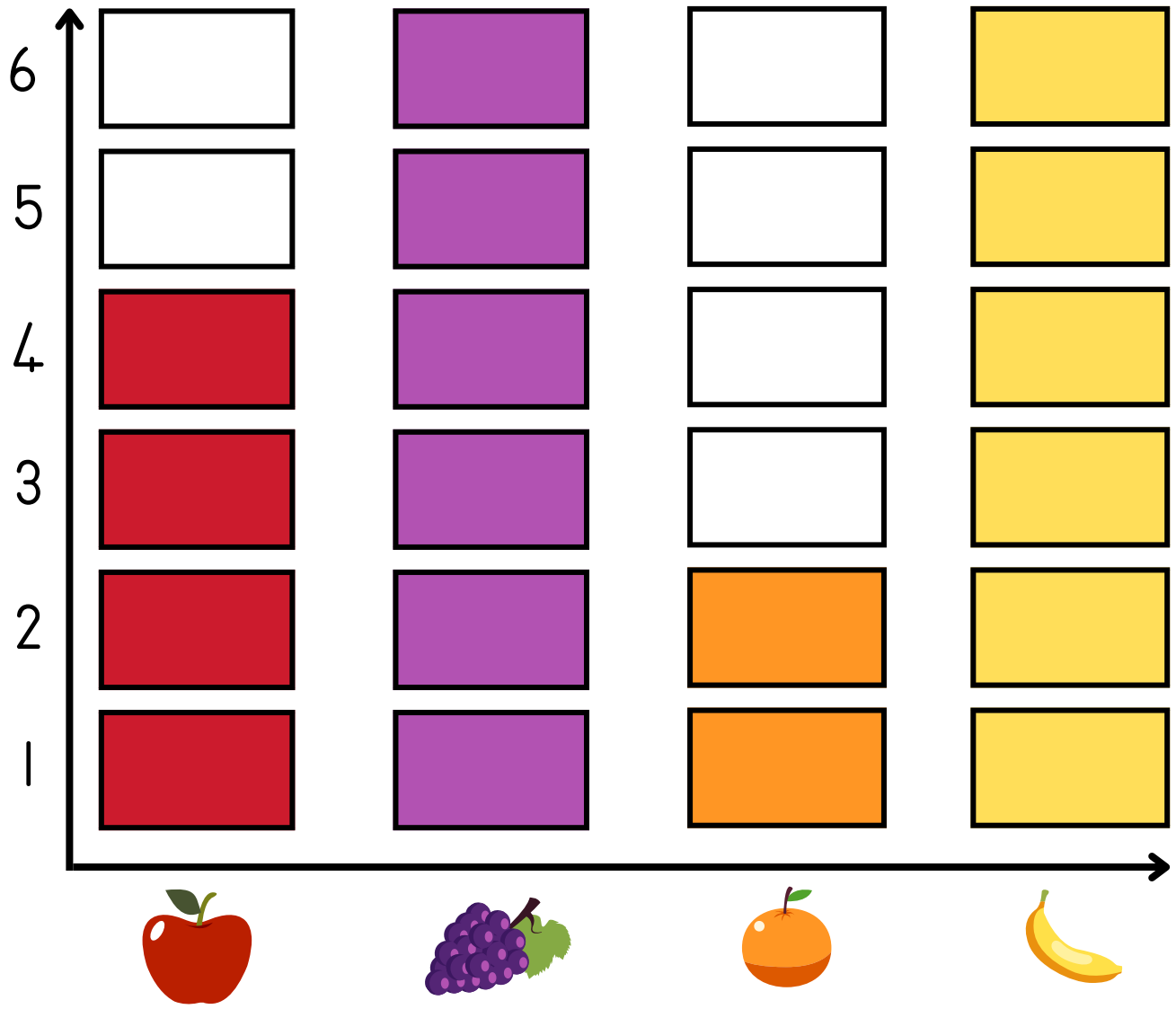

Kyk na die staafgrafiek hieronder. Gebruik die grafiek om die vrae te beantwoord.

Hoeveel mense hou van appels? _____

Hoeveel mense hou van druiwe? _____

Hoeveel mense hou van lemoene? _____

Hoeveel mense hou van piesangs? _____

VORMS EN KLEURE

KLEUR IN

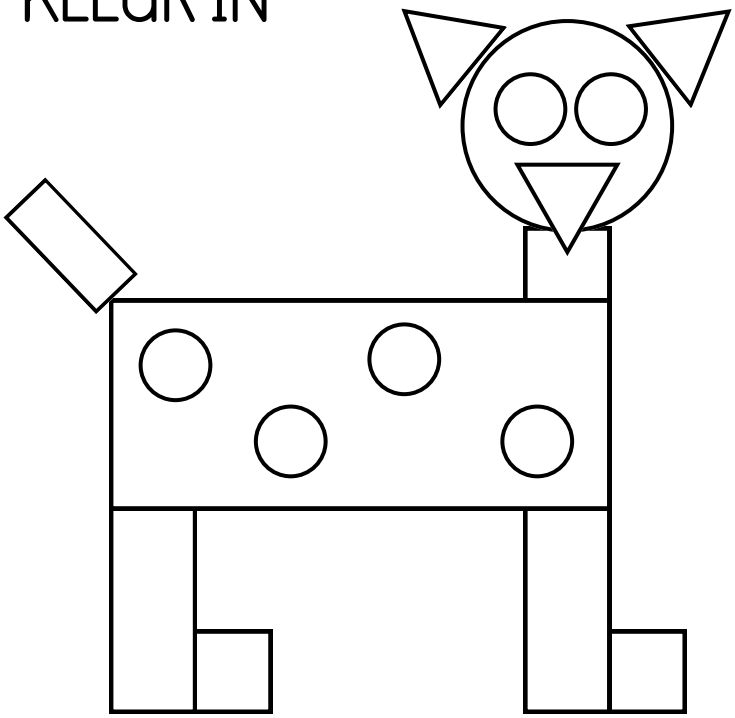

SLEUTEL

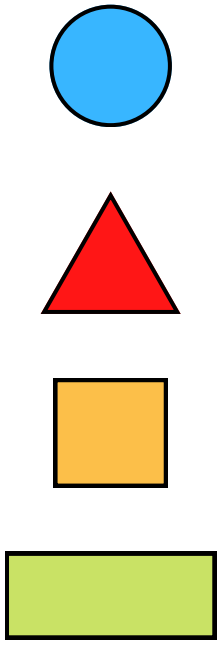

TEL & KLEUR

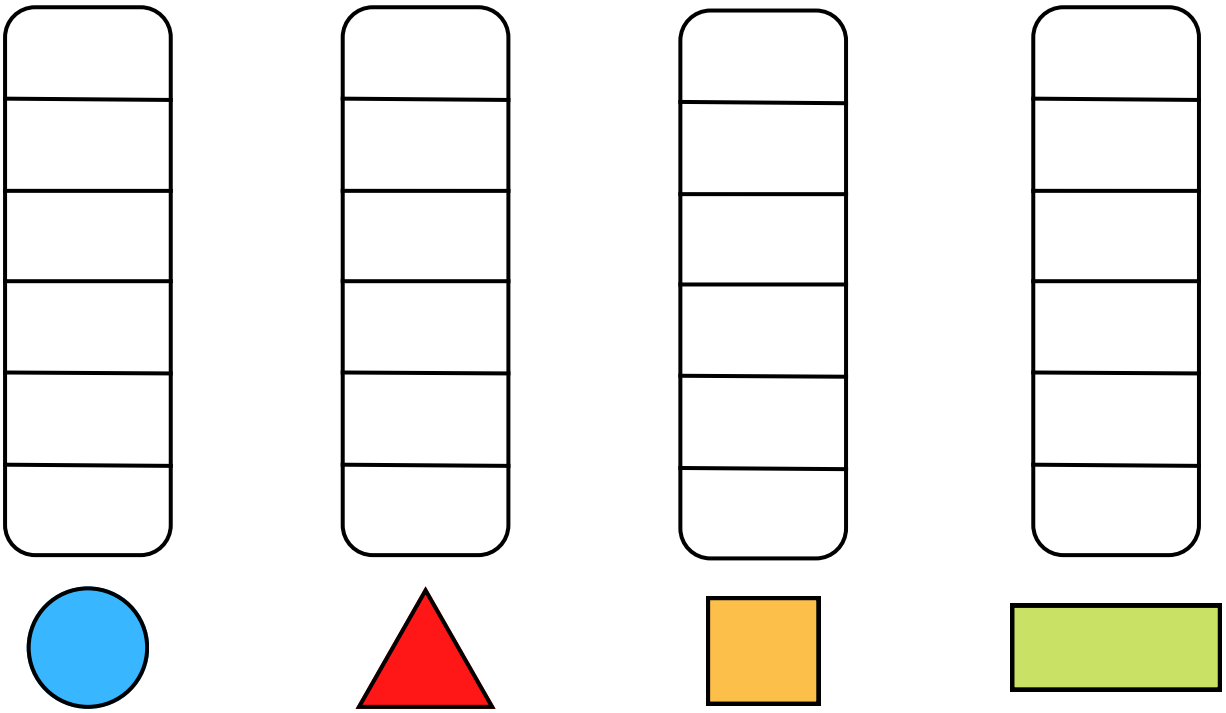

Tel die aantal vorms in die bostaande beeld en teken dit op die rooster hieronder:

PIKTOGRAM

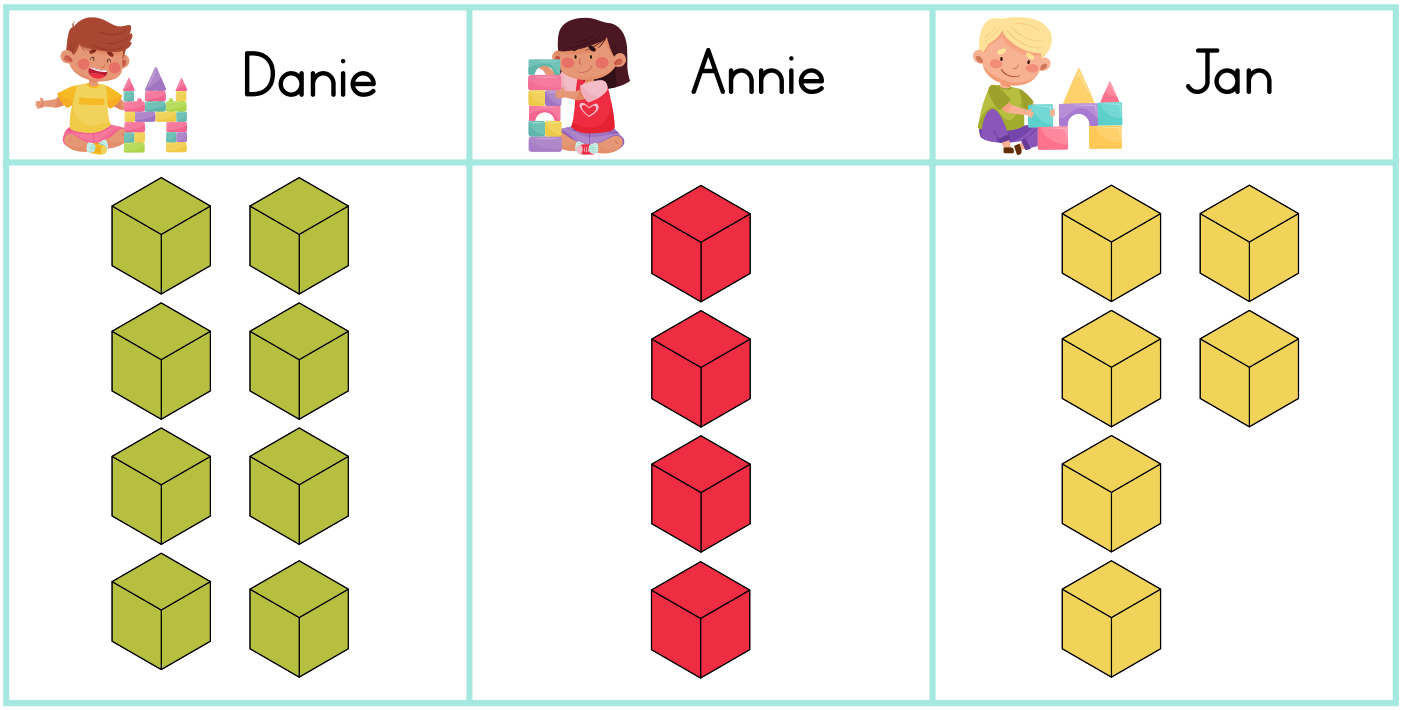

Danie, Annie en Jan hou daarvan om met blokkies te speel. Die piktogram hieronder wys die aantal blokkies wat hulle het.

Beantwoord die vrae:

1. Danie het _____ blokkies.
2. Annie het _____ blokkies.
3. Jan het _____ blokkies.
4. Annie het _____ minder blokkies as Danie.
5. Danie het _____ meer blokkies as Jan.
6. Hulle het altesaam _____ blokkies.

PIKTOGRAM

Die piktogram wys die oorblywende groente wat in die stalletjie oor is.

Soetrissies	Wortels	Kool	Uie
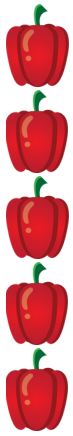	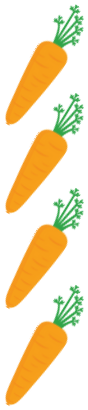	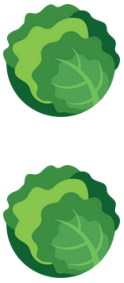	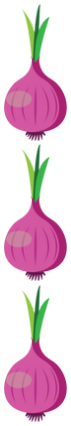

Beantwoord die vrae.

1. Daar is _____ soetrissies oor.
2. Daar is _____ wortels oor.
3. Daar is _____ kool oor.
4. Daar is _____ uie oor.
5. Daar is _____ meer soetrissies as kool.
6. Daar is _____ meer wortels as kool.
7. Daar is _____ minder uie as soetrissies.
8. Daar is altesaam _____ groente oor.